Họ và tên:..... lớp A2

BÀI TẬP PHÁT TRIỂN TƯ DUY

Nối ổ trứng gà mẹ đang ấp với đàn gà con sẽ nở từ ổ trứng cho phù hợp

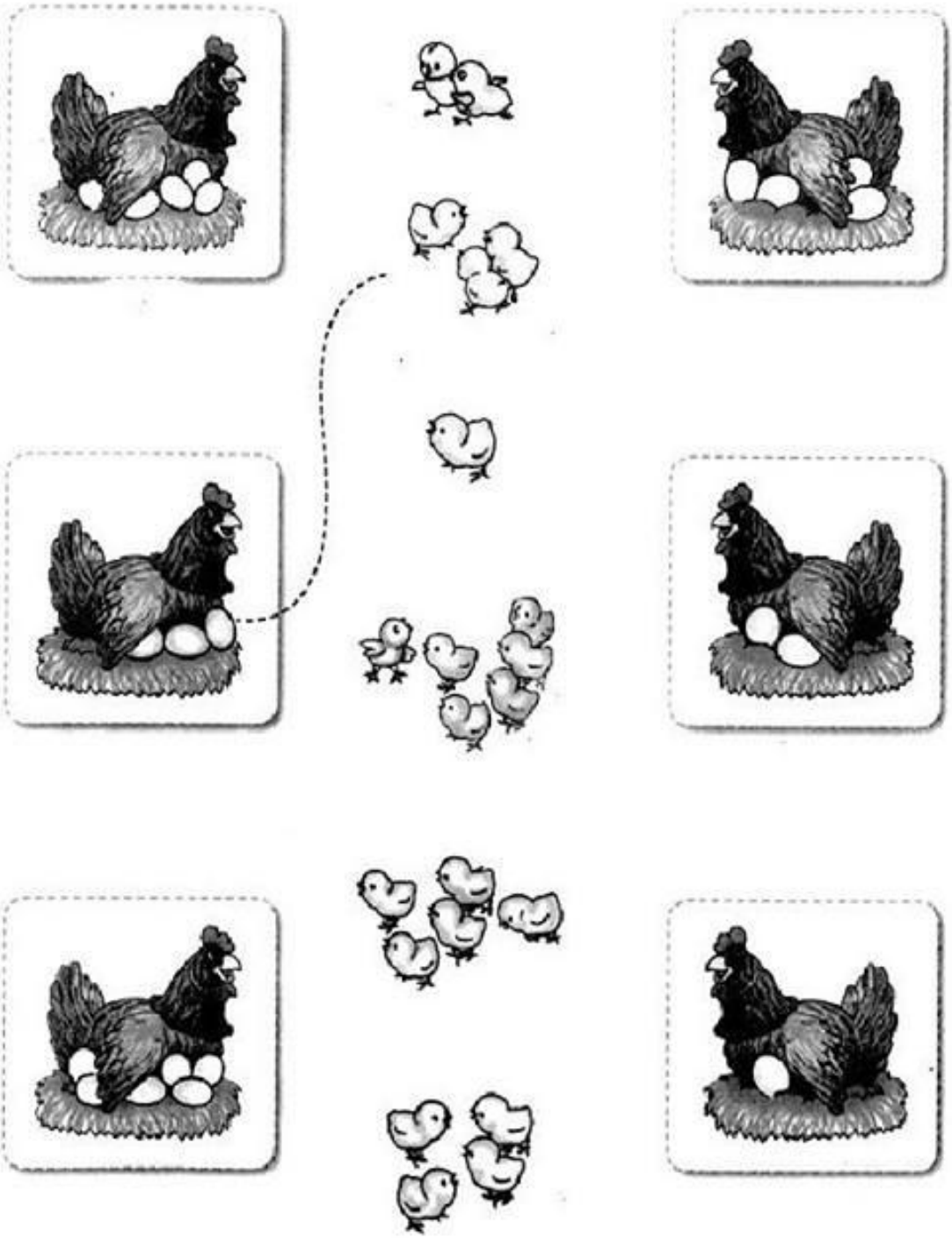

* Bé hãy điền số thích hợp vào ô trống

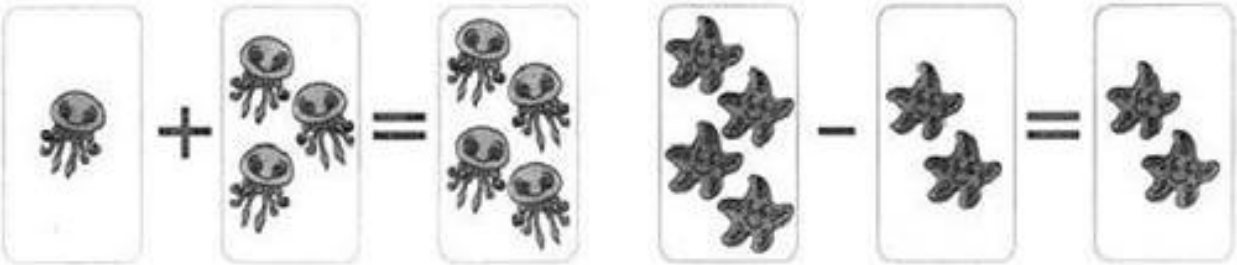

1 + 3 = ☐ 4 − 2 = ☐

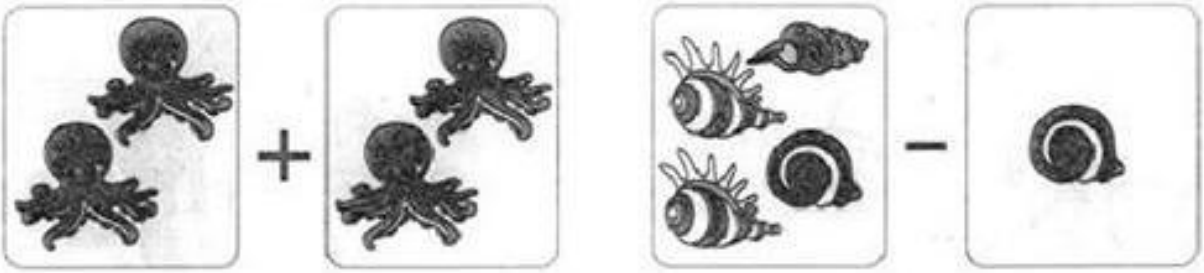

* Thục hiện phép tính và nối kết quả với số thích hợp:

2 + 2 4 − 1

3 2 4

★ Phần nâng cao (Tùy theo khả năng của bé): Điền số vào ô trống

1 + 1 = ☐ 2 − 1 = ☐

1 + 2 = ☐ 4 − 2 = ☐

1 + 3 = ☐ 4 − 3 = ☐

2 + 2 = ☐ 3 − 2 = ☐

Họ và tên:..... lớp A2

BÀI TẬP PHÁT TRIỂN TƯ DUY BÀI 2

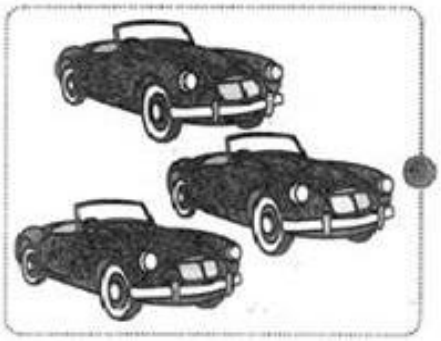

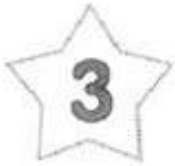

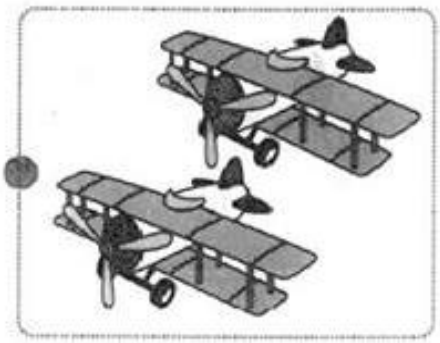

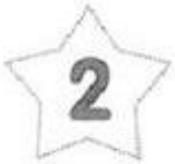

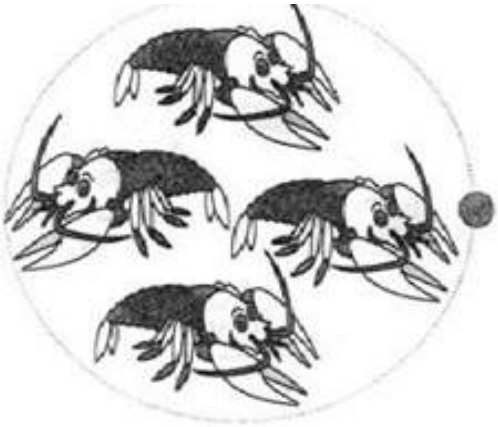

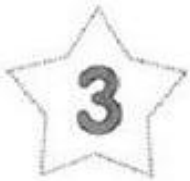

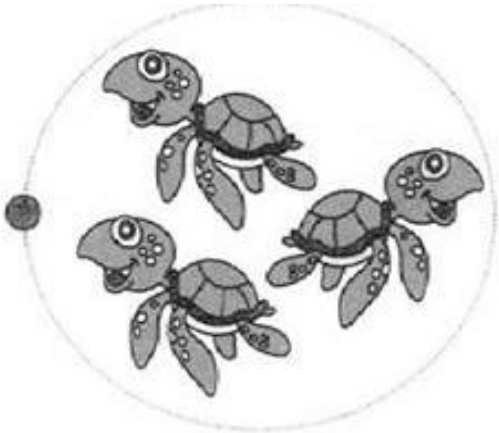

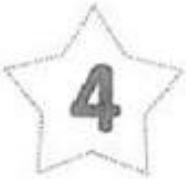

Nối hình với số tương ứng

Họ và tên:..... lớp A2

BÀI TẬP PHÁT TRIỂN TƯ DUY

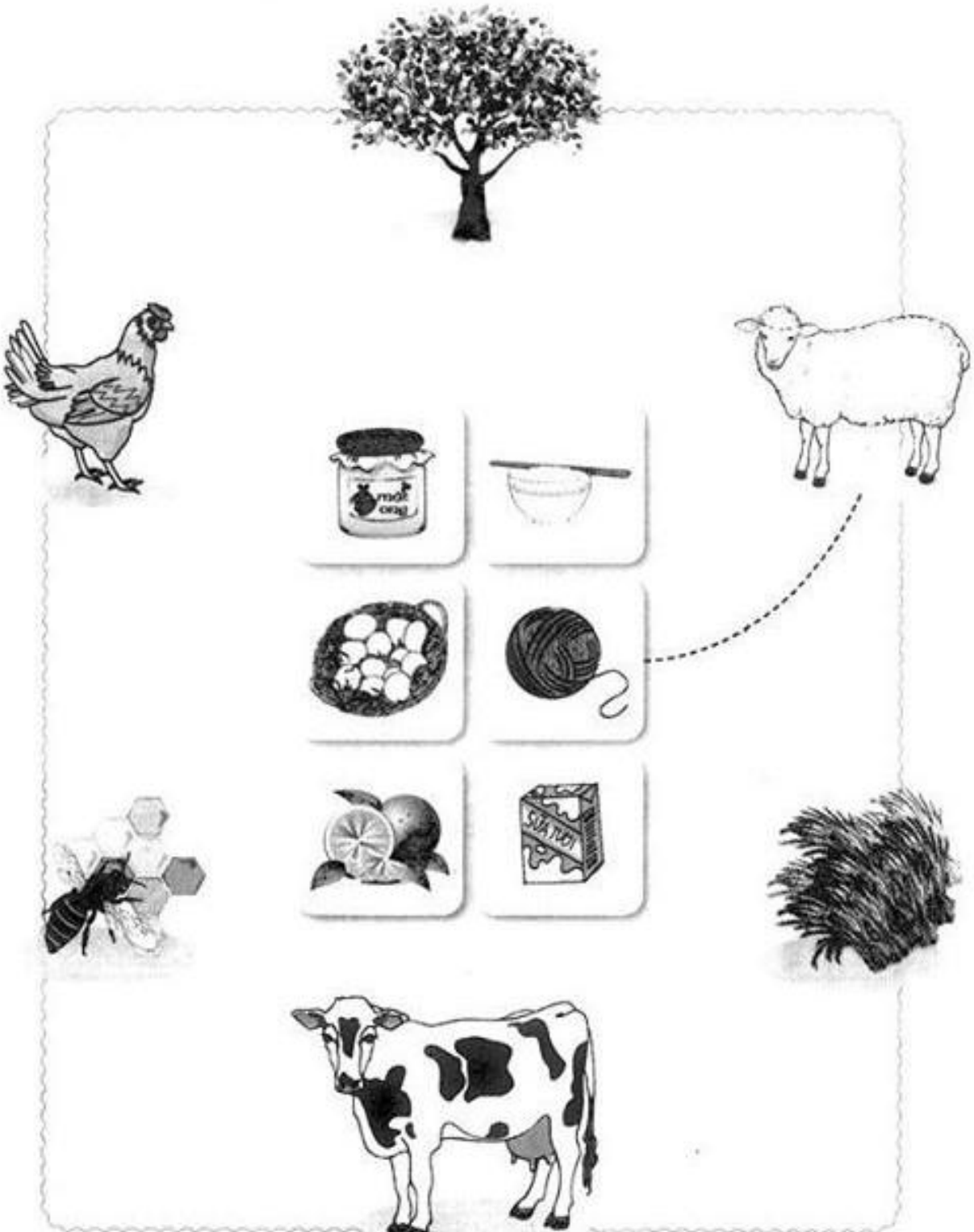

Mỗi thú đều làm ra một sản phẩm.

Bé hãy nối sản phẩm với thú làm ra nó.

- Cành nào ít hoa hơn?

* Bé đếm số hoa trên mỗi cành rồi nối với chữ số thích hợp

* Tô màu chữ số đó và tô màu hoa ở cành có số l- ợng hoa ít hơn.

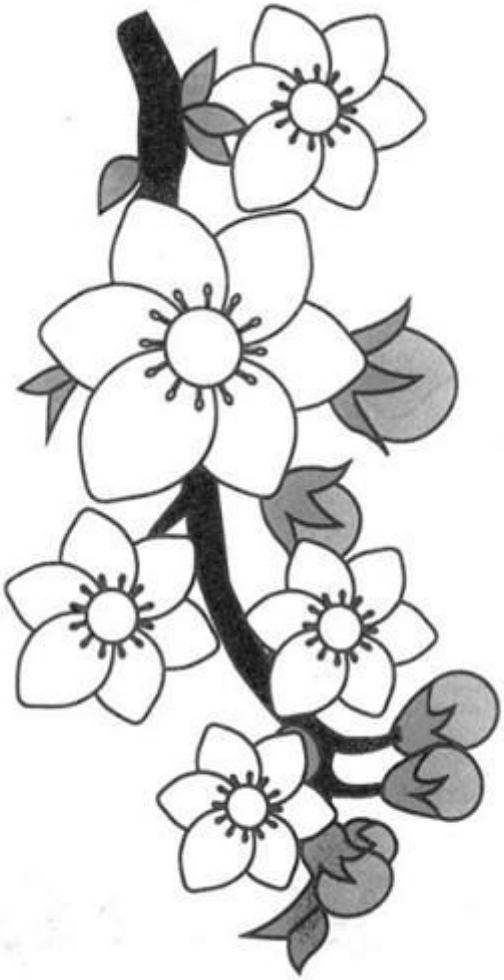

5 4 3

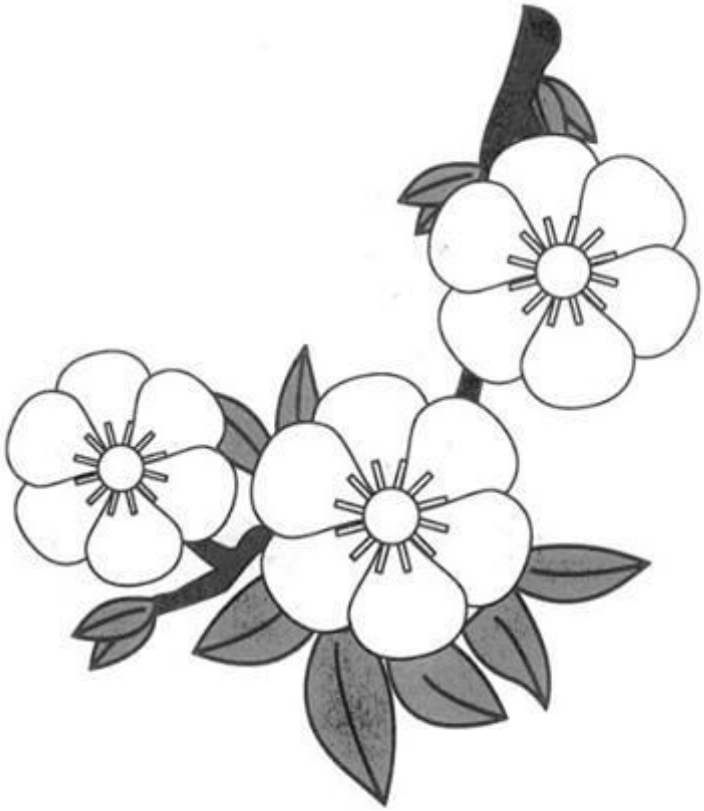

bé hãy viết số khăn của mình vào ô này nhé:

Bé nối số lượng đồ vật tương ứng số

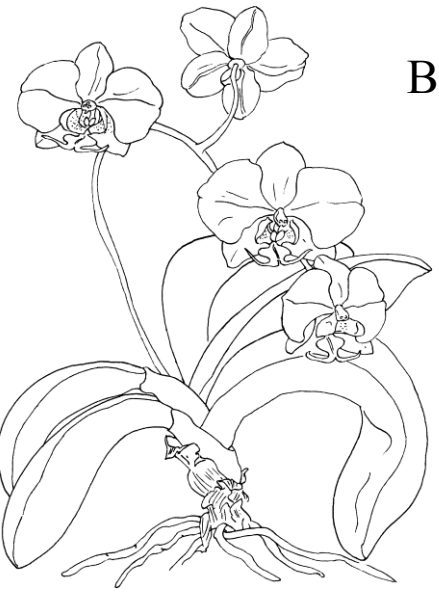

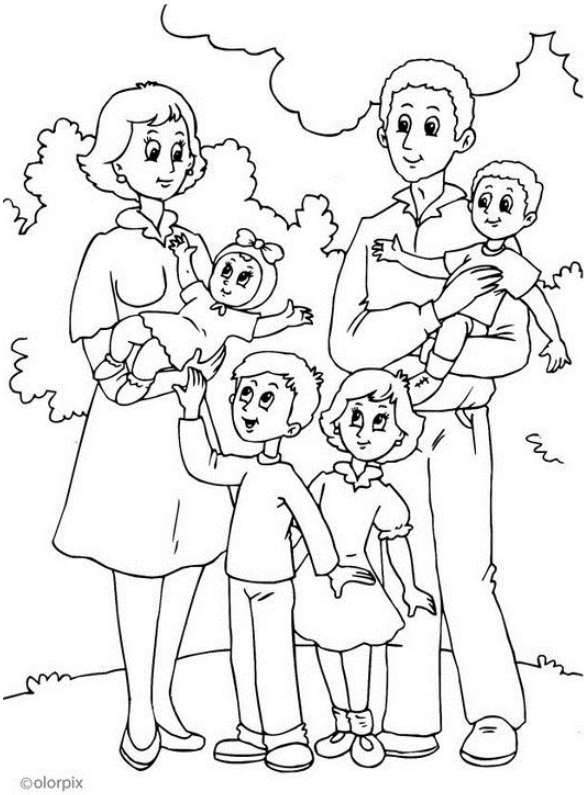

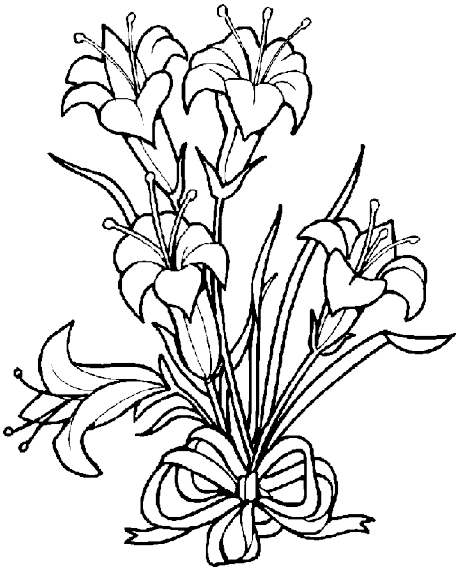

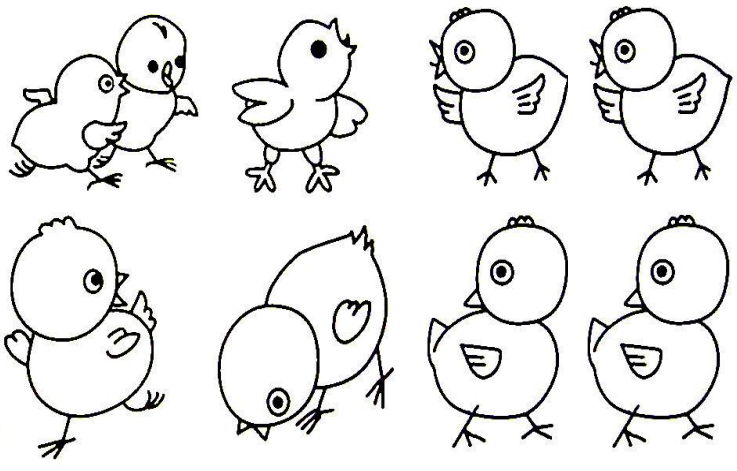

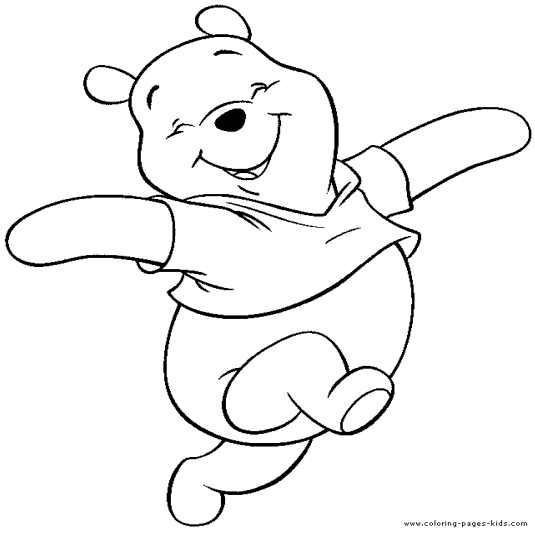

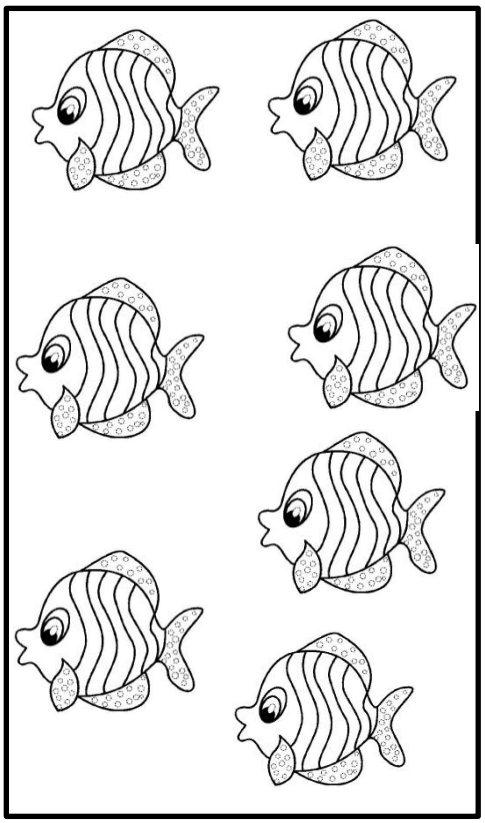

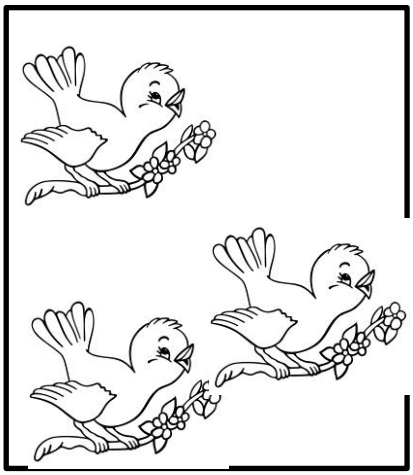

5

1

4

9

6

10

3

8

7

2

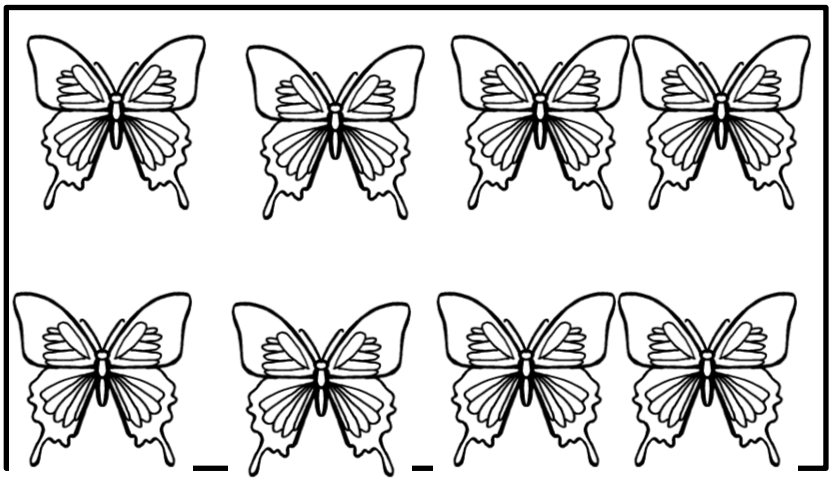

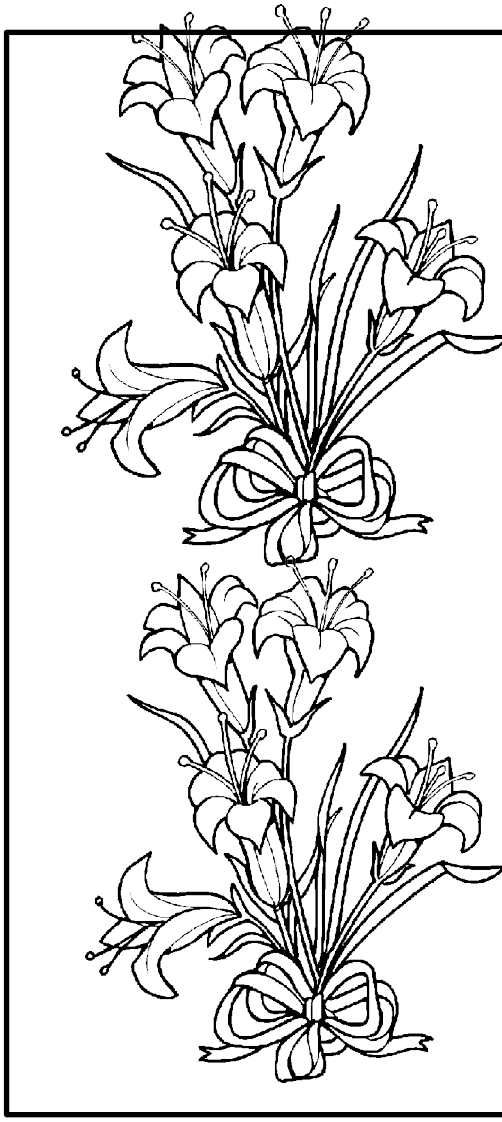

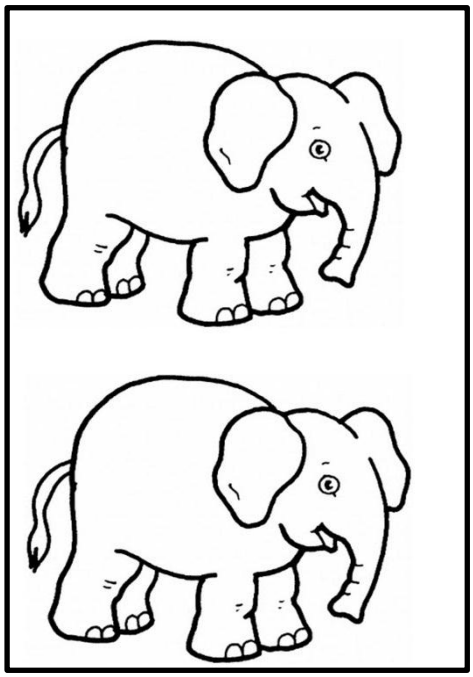

Bé vẽ thêm, bớt số lượng cho đủ

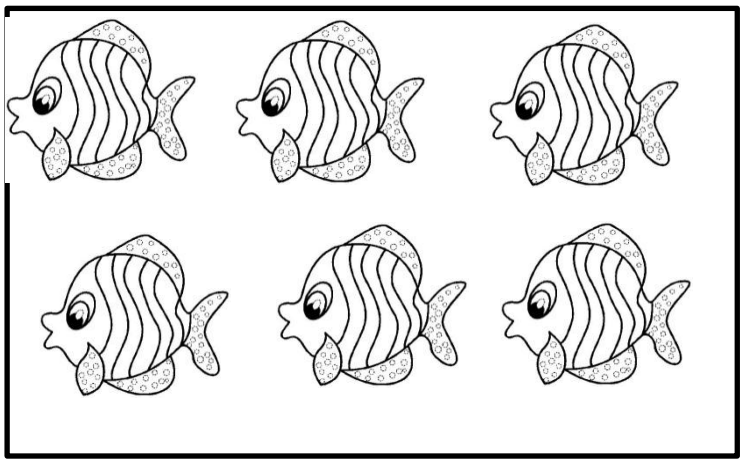

5

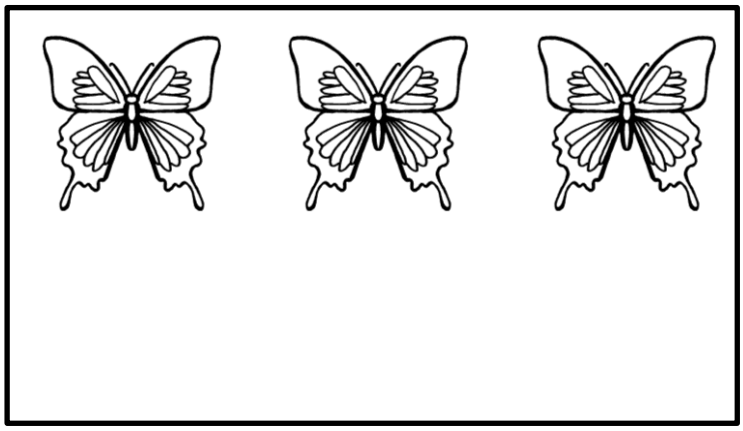

6

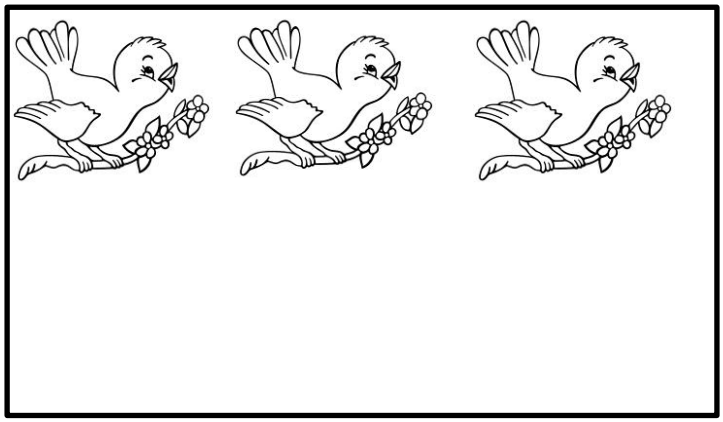

4

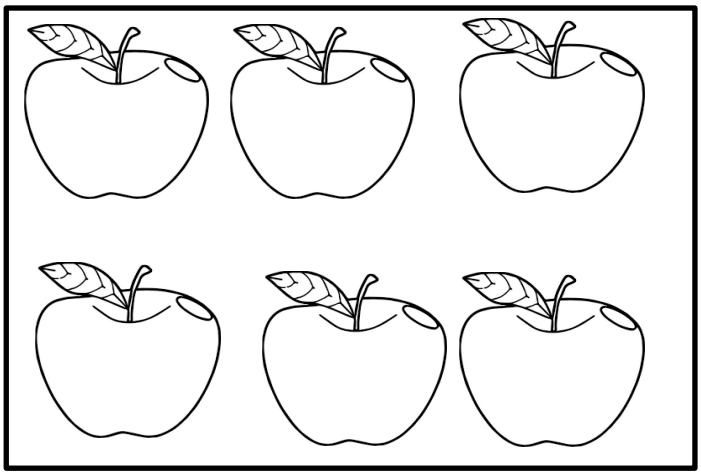

2